RECUERDA

- Los elementos de las pirámides son: **base**, **caras laterales**, **vértices** y **aristas**.
- Las pirámides se clasifican según el polígono de sus bases.

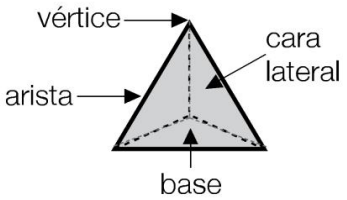

1 Escribe el nombre de los elementos de esta pirámide. Después, contesta.

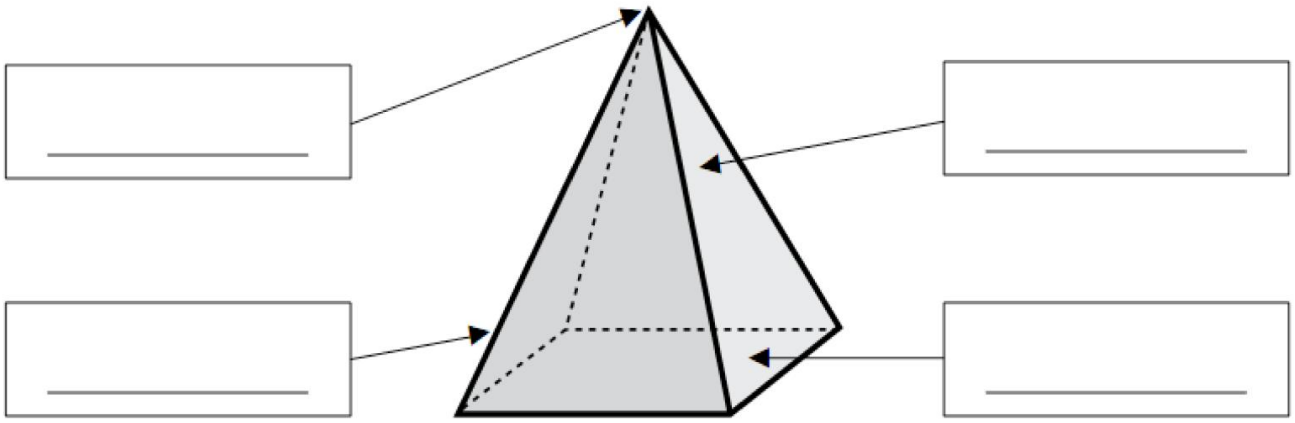

- ¿Cuántas bases tiene una pirámide? _____
- ¿Cuántas bases tiene un prisma? _____

2 Completa la tabla.

	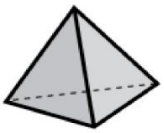	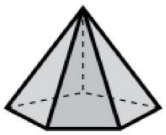	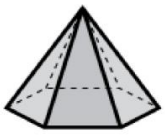	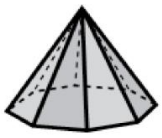
Número de bases				
Forma de la base				
Número de caras laterales				
Forma de las caras laterales				
Número de vértices				
Número de aristas				
Nombre				