# Evaluación

Nombre _____ Fecha _____

## 1 Calcula.

6 × 4 = ☐ 7 × 3 = ☐ 8 × 9 = ☐

9 × 7 = ☐ 8 × 6 = ☐ 7 × 7 = ☐

2 × 5 = ☐ 3 × 8 = ☐ 5 × 6 = ☐

## 2 Relaciona cada medida con la unidad correspondiente.

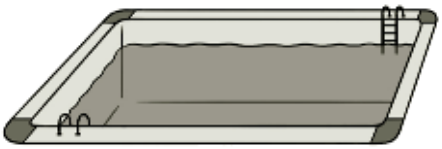

El agua que cabe en una piscina.

kilo

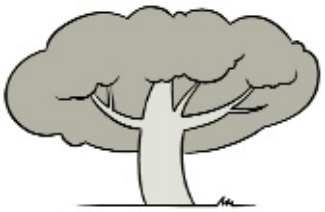

La altura de un árbol.

litro

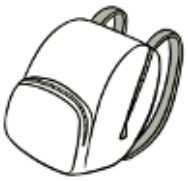

El peso de una mochila.

metro

## 3 Completa los nombres de los meses del año.

| | | | |
|---|---|---|---|
| | FEBRERO | | ABRIL |
| MAYO | | | |
| | | NOVIEMBRE | |



Material fotocopiable © 2011 Santillana Educación, S. L.

## 4 Completa los relojes para que marquen la misma hora.

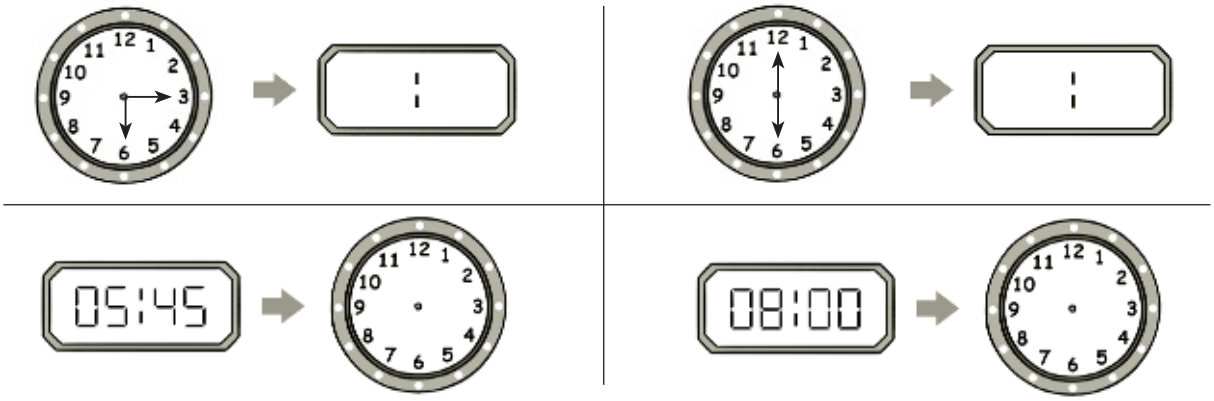


## 5 Lee y resuelve.

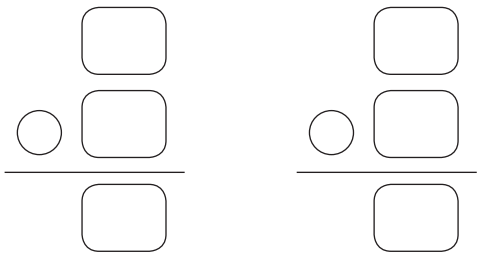

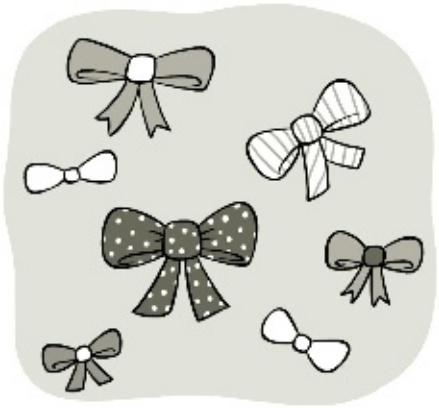

- Lorena tenía 31 lazos y regaló 17 a su prima. Hoy su madre le ha regalado 12 lazos más. ¿Cuántos lazos tiene ahora Lorena?

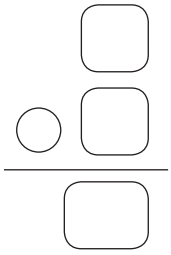

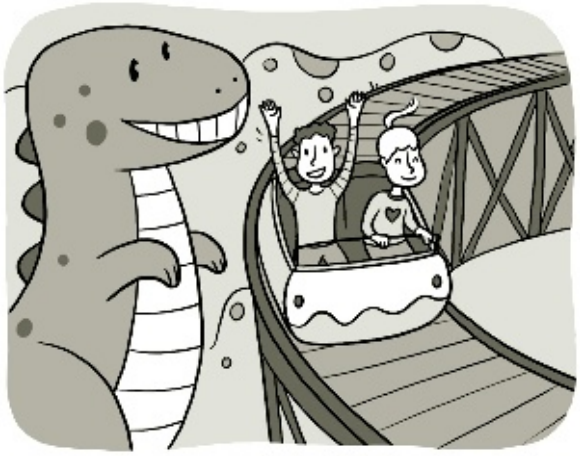

- Marcos y Julia han ido a la feria. Marcos ha montado en 8 atracciones, y Julia, en el doble. ¿En cuántas atracciones ha montado Julia?

Material fotocopiable © 2011 Santillana Educación, S. L.